Der rote Balken steht für die Zehner, die blauen Kästchen für die Einer. Schreib die passende Zahl daneben hin.

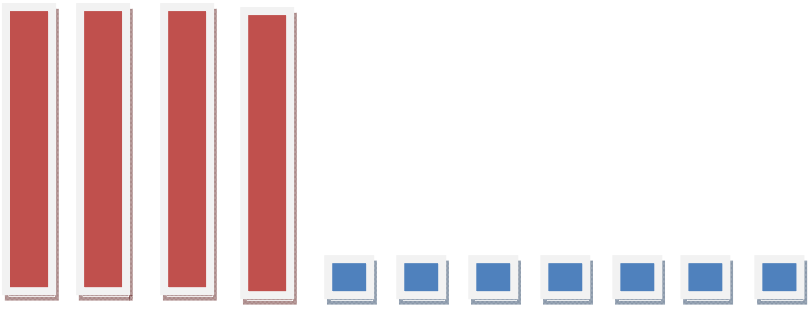

_____

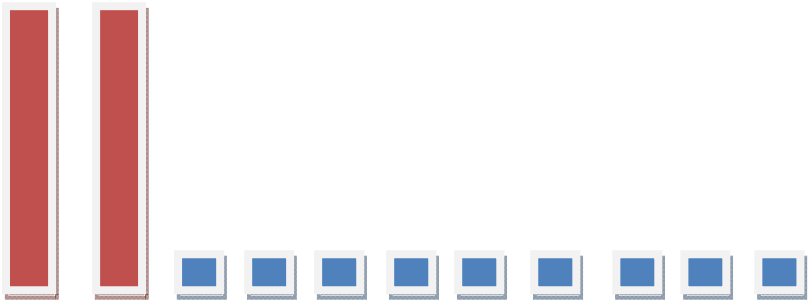

_____

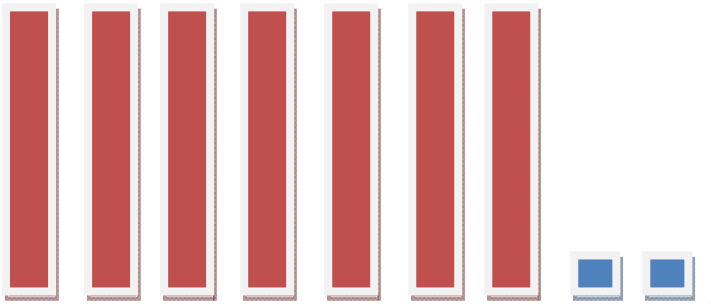

_____

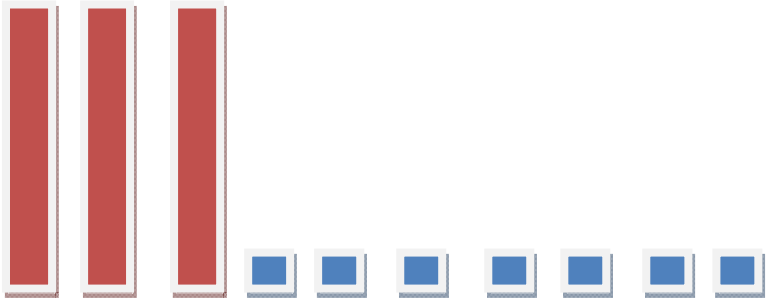

_____

Schreibe die Rechnung und das Ergebnis in Zahlen darunter und zeichne das Ergebnis rechts dazu. Roter Balken = Zehner, blaues Kästchen = Einer.

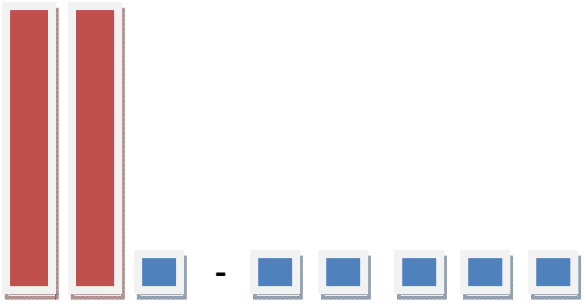

- = _____

____ - _____ = _____

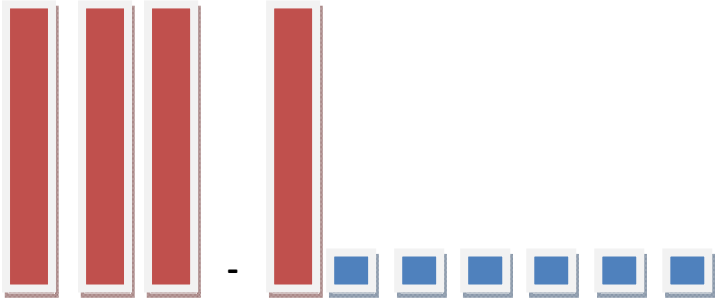

- = _____

_____ - _____ = _____

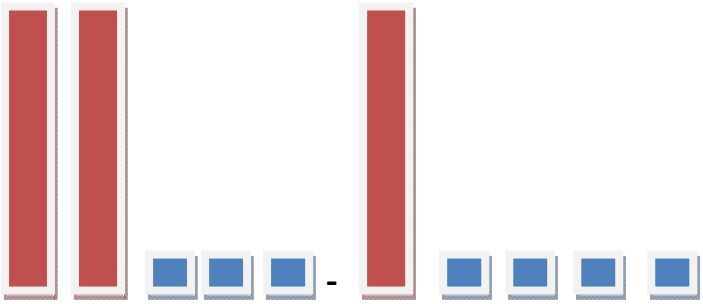

- = _____

_____ - _____ = _____

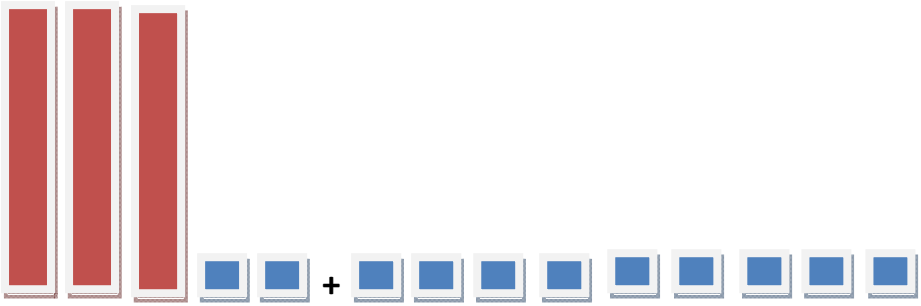

Schreibe die Rechnung und das Ergebnis in Zahlen darunter und zeichne das Ergebnis rechts dazu. Roter Balken = Zehner, blaues Kästchen = Einer.

+ = _____

_____ + _____ = _____

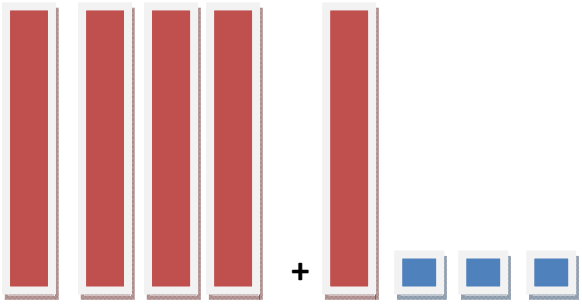

+ = _____

_____ + _____ = _____

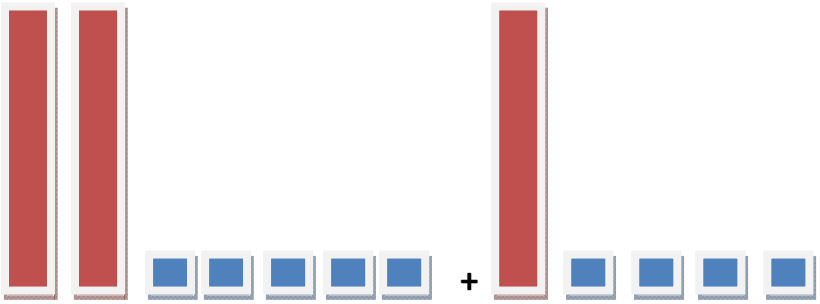

+ = _____

_____ + _____ = _____

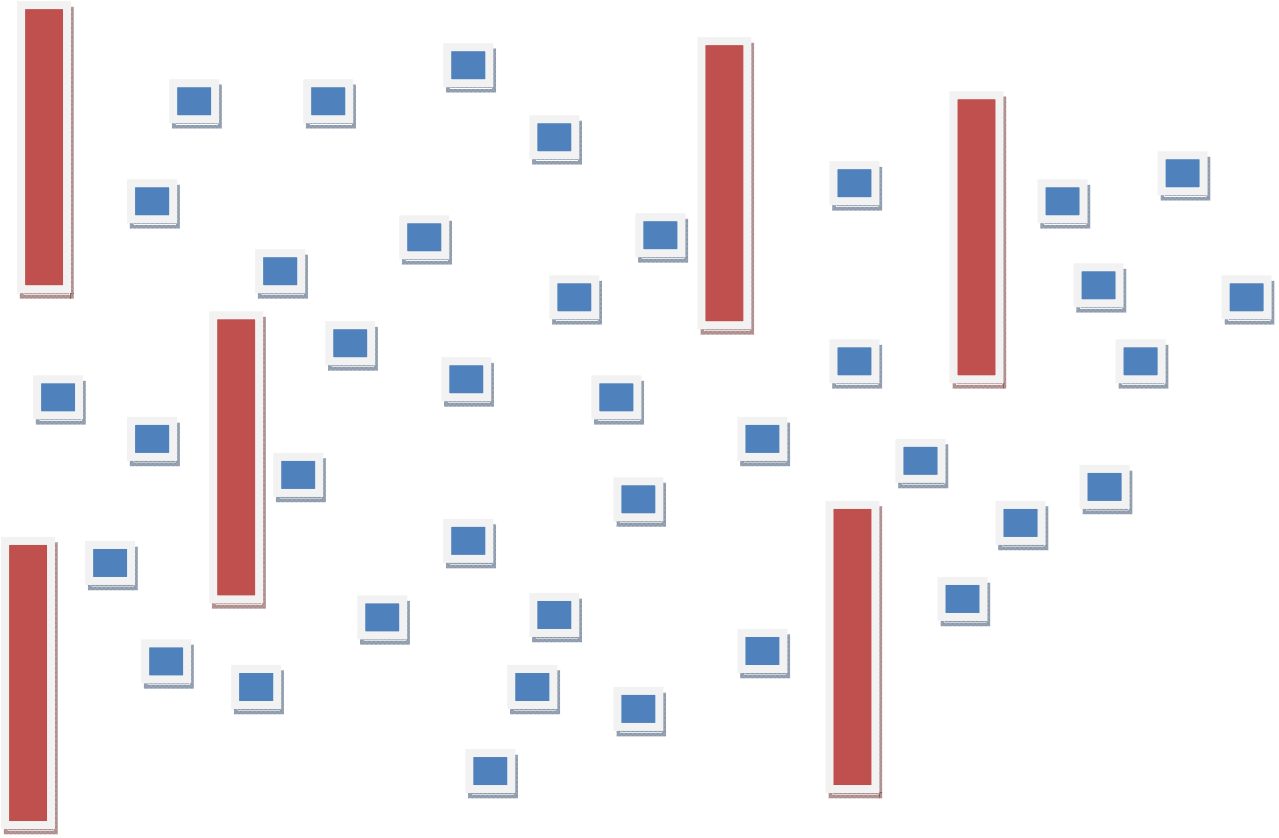

Zähle zusammen, schreibe das Ergebnis unten hin und zeichne es rechts daneben. Roter Balken = Zehner, blaues Kästchen = Einer.

Ergebnis: _____ **Zeichnung: _____**

Zeichne die Zahlen folgend auf:

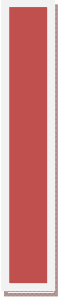

= Zehner

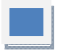

= Einer

51 _____

91 _____

17 _____

Zeichne die Zahlen folgend auf:

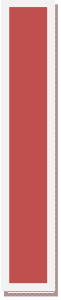

= Zehner

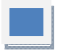

= Einer

38 _____

61 _____

9 _____